Cuenta los animales de las Secuoyas

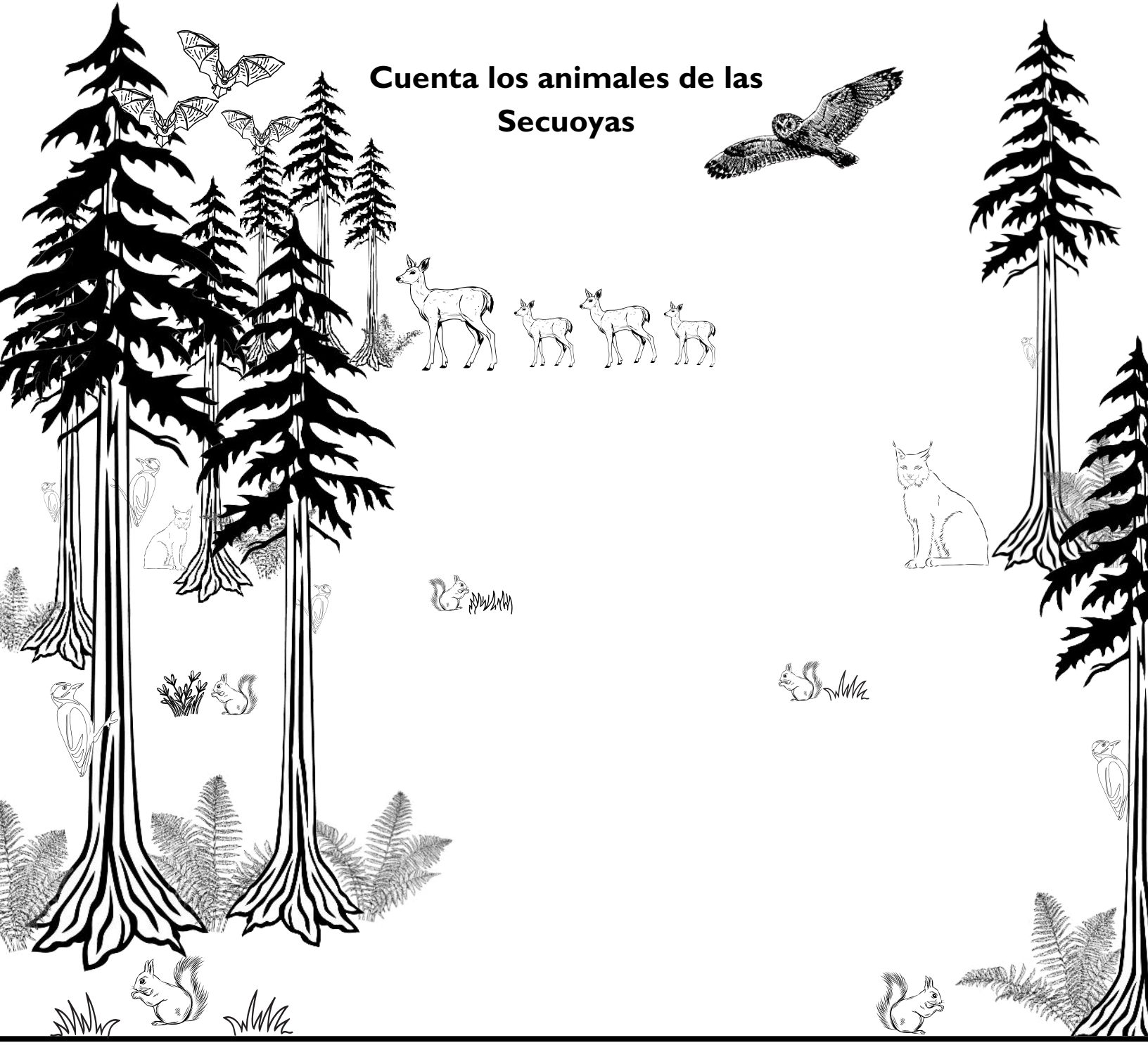

¿Cuántos de cada?

wildcare

76 Albert Park Lane, San Rafael, CA 94901

415-453-1000 www.discoverwildcare.org